Achsenymmetrie

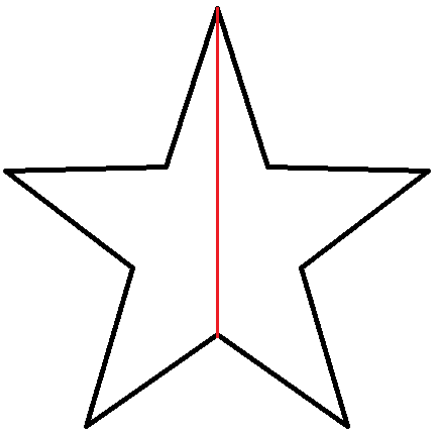

Merksatz:

Figuren, die man so falten kann, dass die eine Hälfte genau auf die andere passt sind _____.

Die Faltlinie (hier rot) heißt

_____.

1.

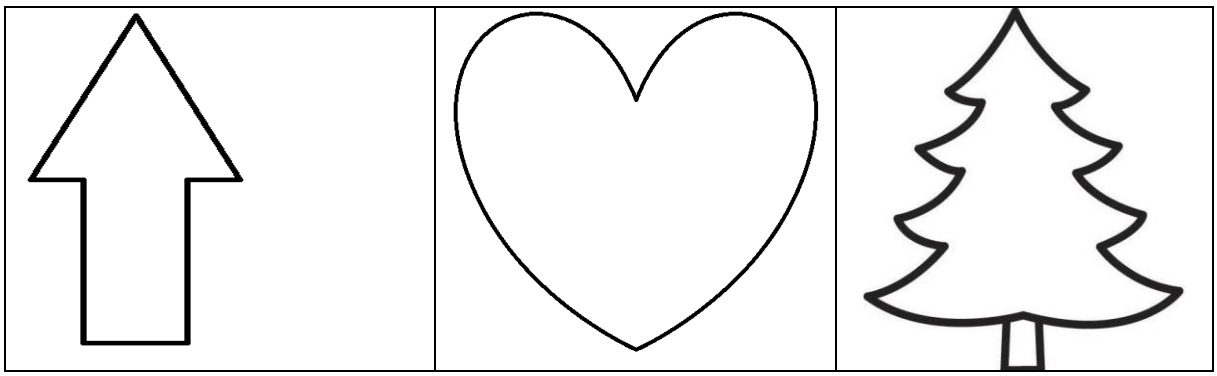

Zeichne die Symmetrieachsen farbig ein.

2.

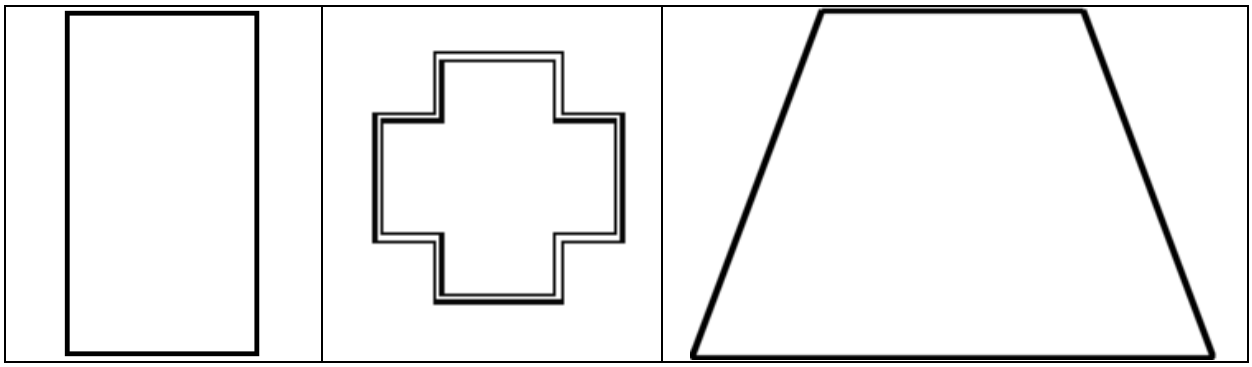

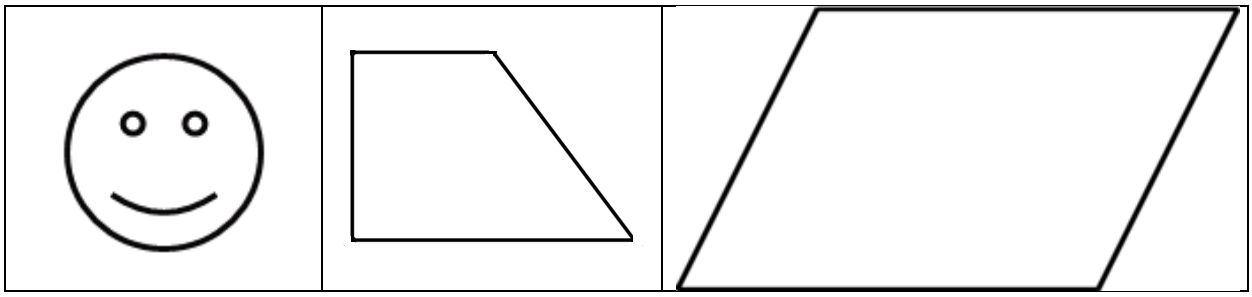

Welche der abgebildeten Figuren sind achsensymmetrisch? Kreise sie ein.

3. Überprüfe deine Aussagen aus 2), indem du die Figuren auf ein Blatt Papier zeichnest, ausschneidest und faltest.